PRIMER TRIMESTRE
Unidad 1. Matemáticas

ADI

Nombre y apellidos: .....

Curso: ..... **Fecha:** .....

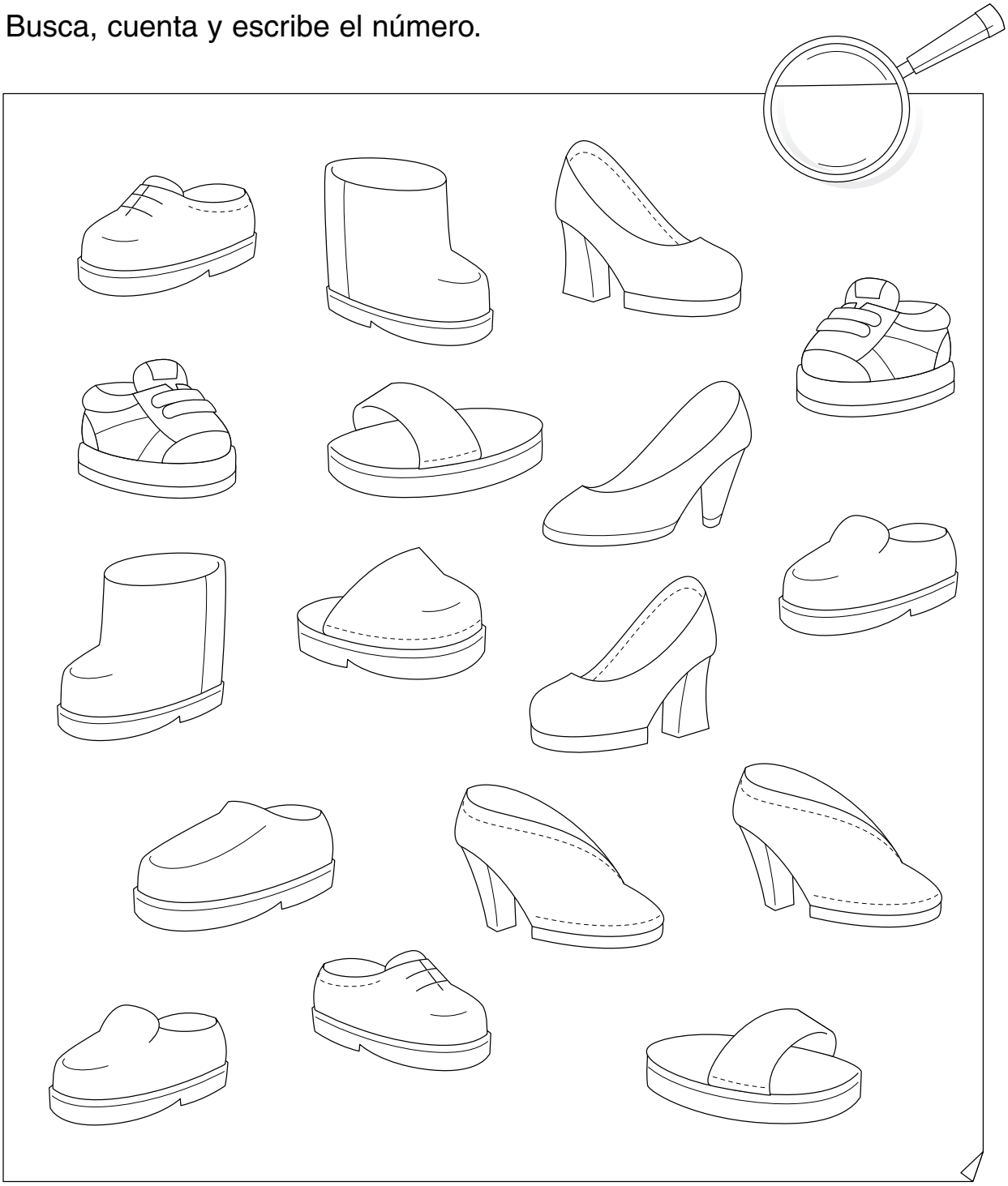

Busca, cuenta y escribe el número.

Hay ☐ pares.

© GRUPO ANAYA, S.A., Me llevo tres 4, 5, 6. Educación Primaria. Material fotocopiable autorizado.

PRIMER TRIMESTRE
Unidad 2. Matemáticas

ADI

Nombre y apellidos: .....

Curso: ..... **Fecha:** .....

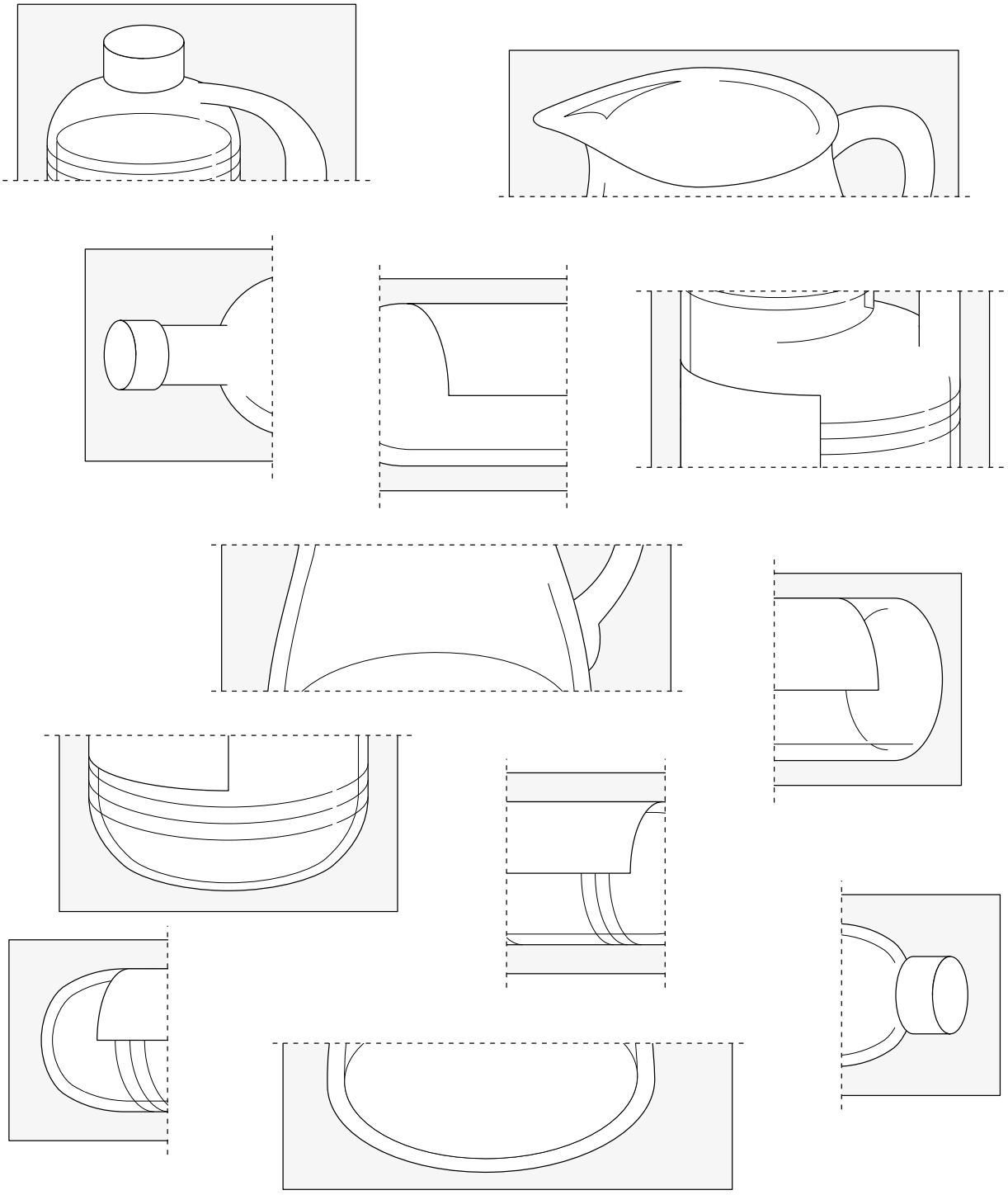

Colorea igual las partes que pertenecen a la misma figura.

© GRUPO ANAYA, S.A., Me llevo tres 4, 5, 6. Educación Primaria. Material fotocopiable autorizado.

Nombre y apellidos: .....

Curso: ..... **Fecha:** .....

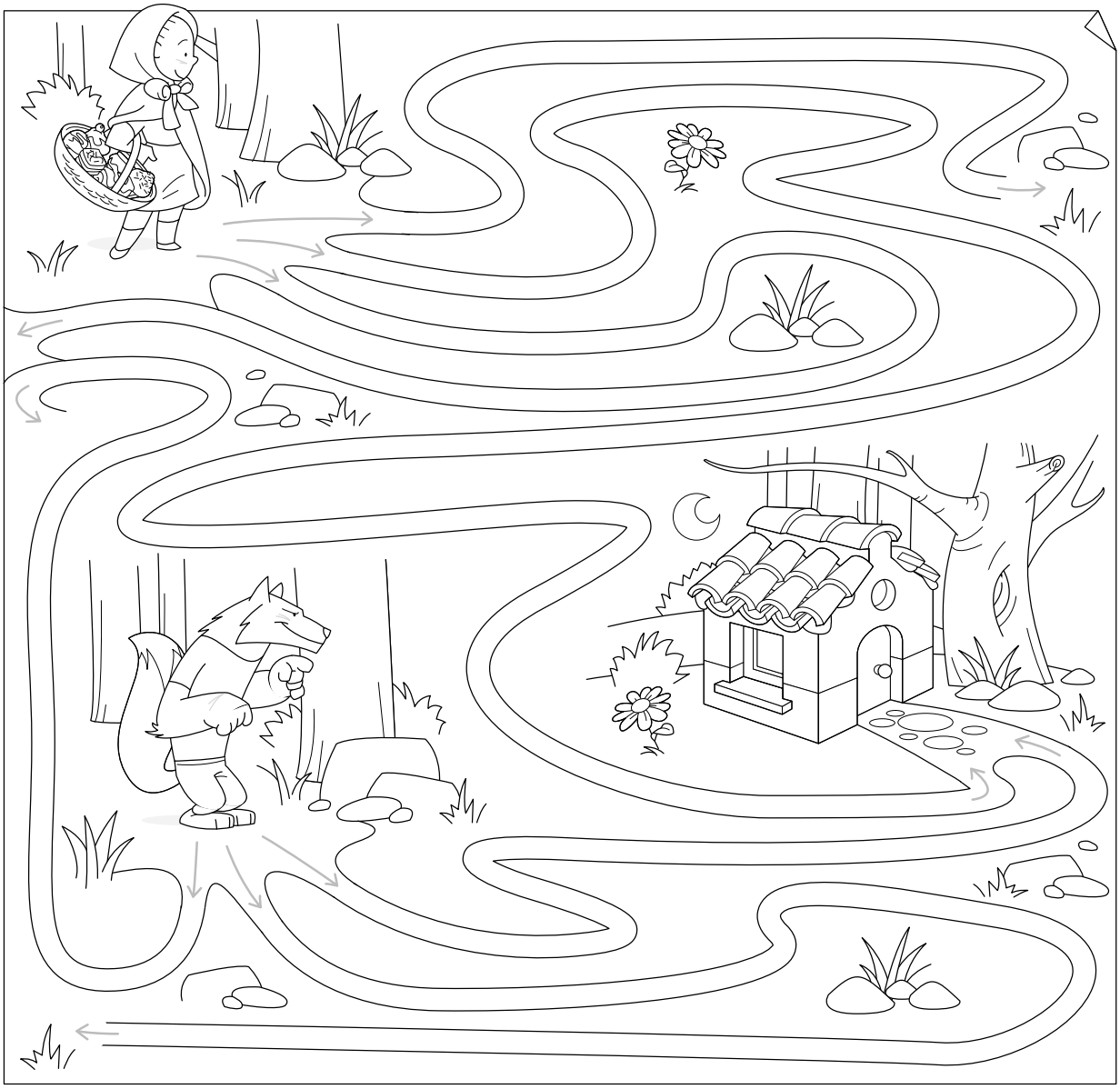

Colorea de verde el camino de Caperucita, de rojo, el del lobo, y contesta.

¿Cuál es el camino más largo?

¿Cuál es el camino más corto?

© GRUPO ANAYA, S.A., Me llevo tres 4, 5, 6. Educación Primaria. Material fotocopiable autorizado.

PRIMER TRIMESTRE
Unidad 4. Matemáticas

ADI

Nombre y apellidos: .....

Curso: ..... **Fecha:** .....

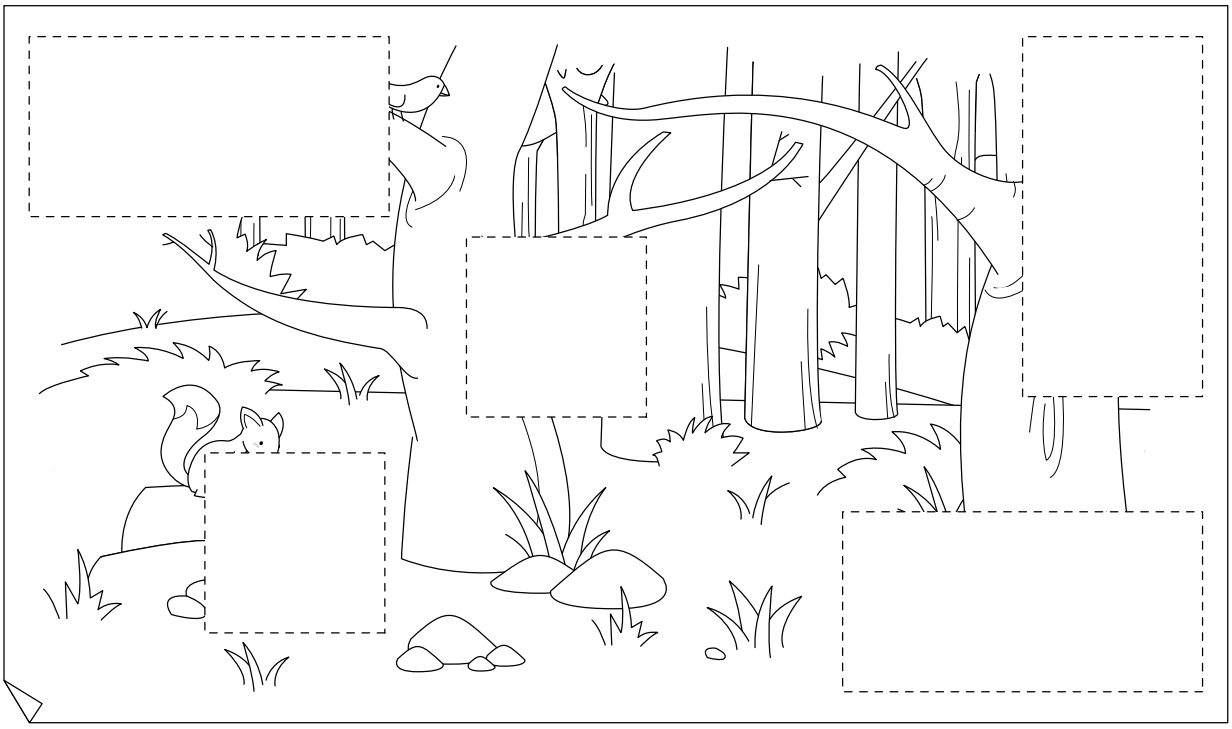

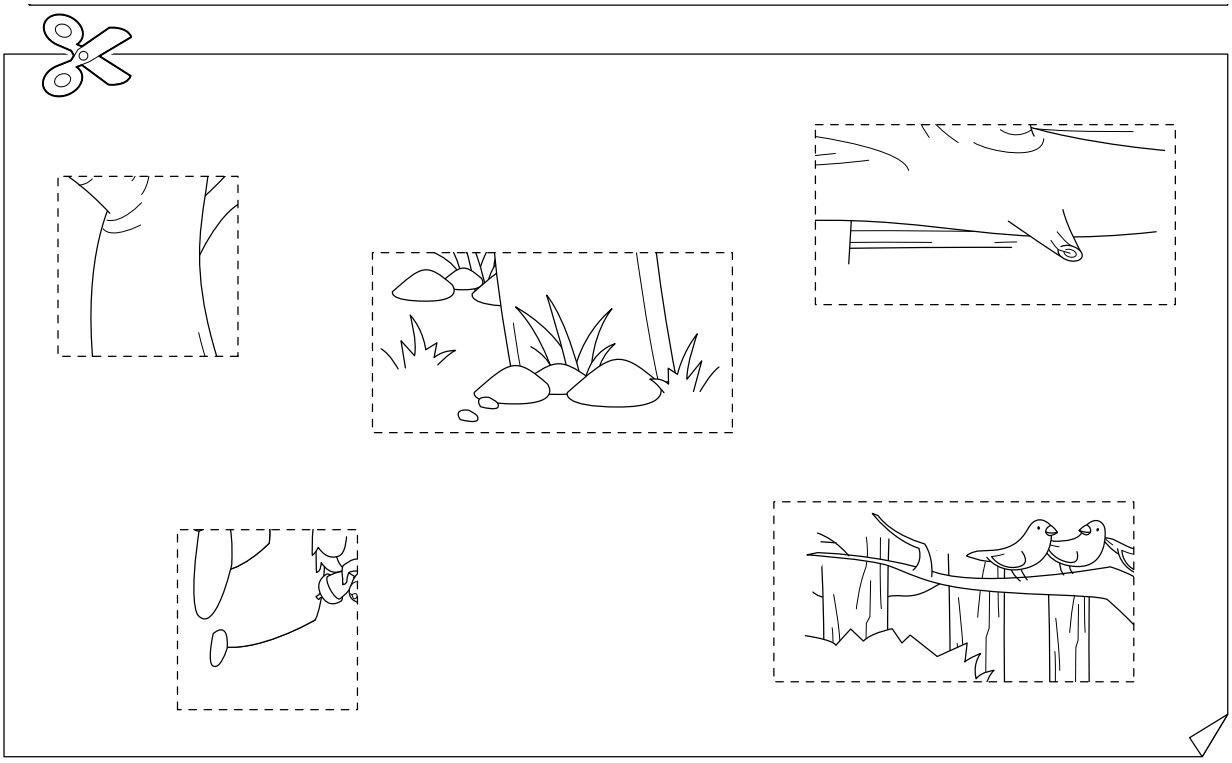

Recorta, pega y colorea.

© GRUPO ANAYA, S.A., Me llevo tres 4, 5, 6. Educación Primaria. Material fotocopiable autorizado.

PRIMER TRIMESTRE
Unidad 5. Matemáticas

ADI

Nombre y apellidos: .....

Curso: ..... **Fecha:** .....

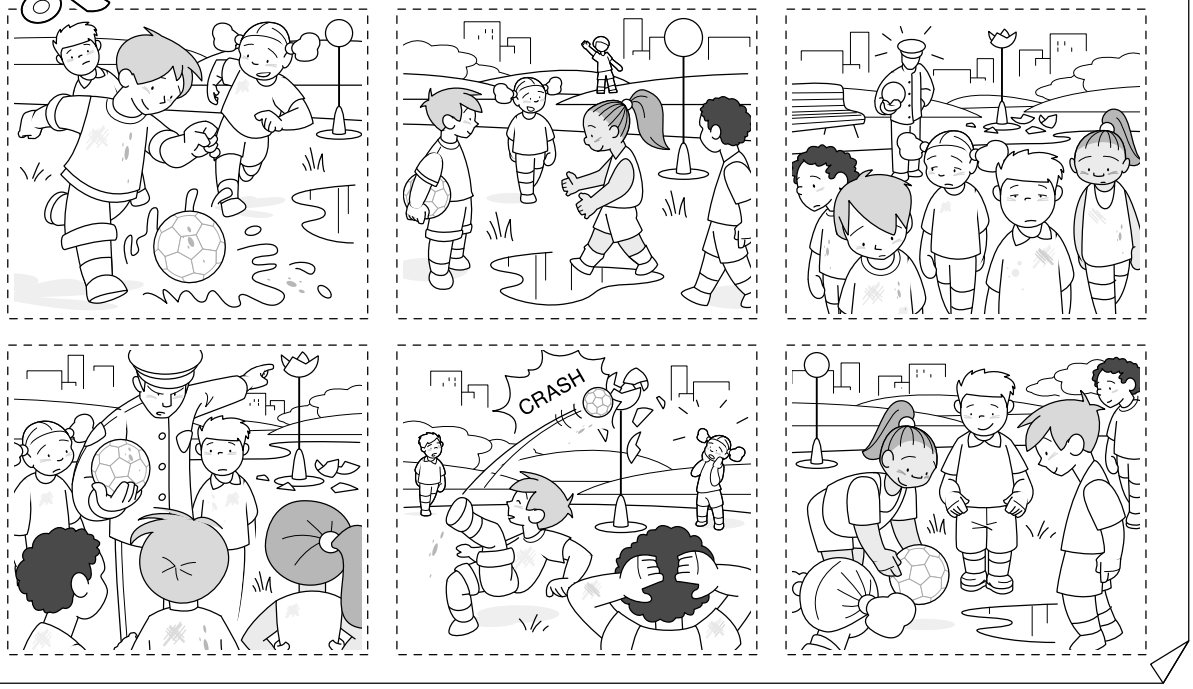

Recorta y ordena las viñetas.

1º	2º	3º
4º	5º	6º

© GRUPO ANAYA, S.A., Me llevo tres 4, 5, 6. Educación Primaria. Material fotocopiable autorizado.